OPCIÓN II

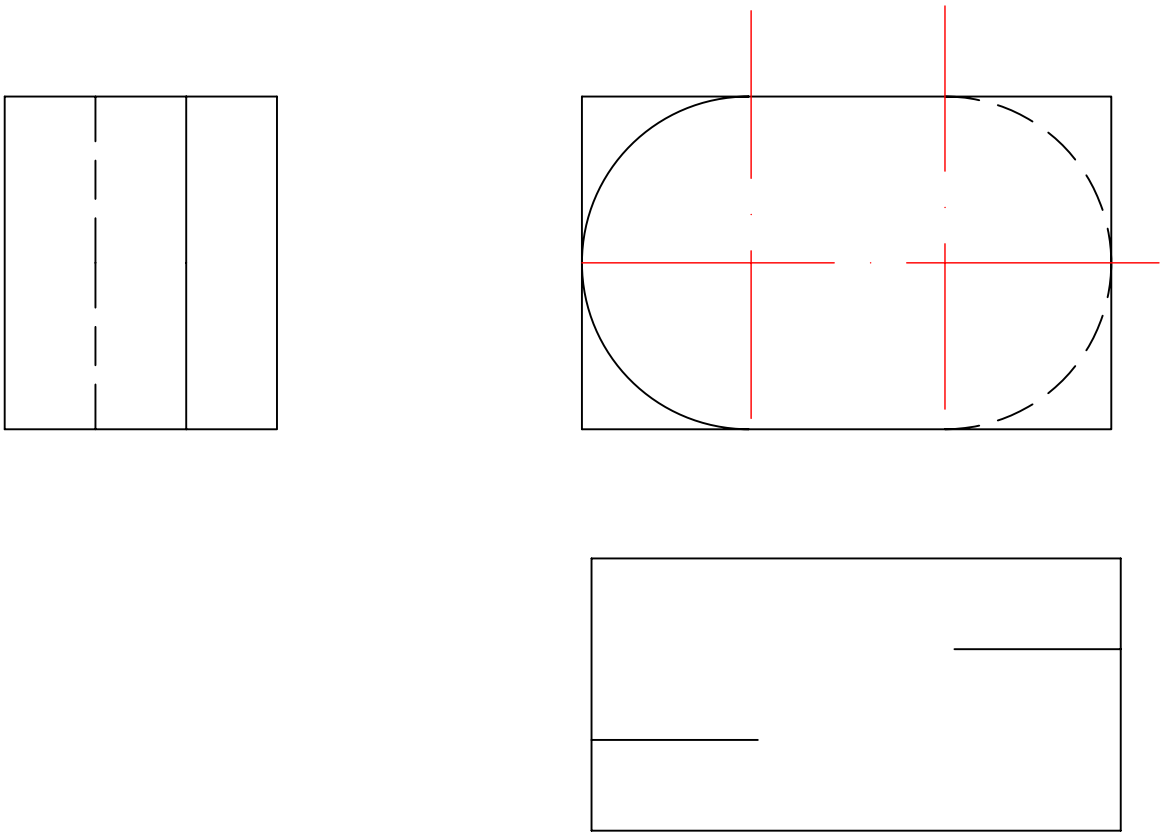

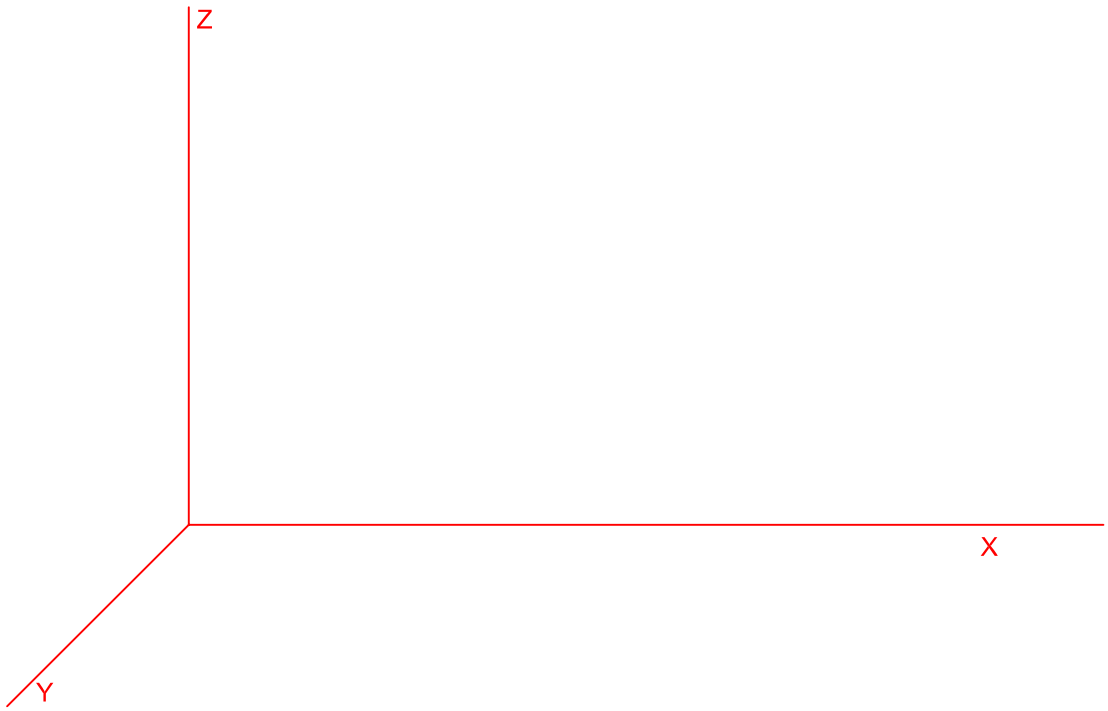

PR0BLEMA: PERSPECTIVA CABALLERA

Dados el alzado, planta y perfil derecho de una pieza segùn el mètodo de representación del primer diedro de proyección, a escala 3/4, se pide: representar su perspectiva caballera a escala 1:1, según los ejes dados y coeficiente redución 0,8 indicando partes vistasy ocultas.

© 2010www.ramondelagulla.com

NOTA	DIBUJADO	FECHA	NOMBRE APELLIDOS